Тетрадь "Я считаю до 20",занятие 15,стр.30. С ейчас вышлю пояснения.

18:26

— объяснять, что в двух неделях 14 дней.

Развивать:

— зрительное внимание;

— навыки самоконтроля и самооценки.

* * *

1. «Знакомимся с образованием числа 14» (лист 15, рис. 1).

Задания и вопросы

✧ Напишите, сколько флажков на верхней веревочке. *(10.)*

✧ Как можно сказать по-другому? *(Один десяток.)*

✧ Напишите, сколько флажков на нижней веревочке. *(4.)*

✧ Сколько всего флажков? *(14.)*

✧ Напишите, как получилось число 14, и прочитайте запись. *(Десять плюс четыре равняется четырнадцати.)*

2. «Пишем число 14» (лист 15, рис. 2).

Скажите, что надо сделать в этом задании? *(Написать число 14, как показано на рисунке, до конца строчки.)*

3. «Дни недели» (лист 15, рис. 3).

Загадайте детям загадку:

Братьев этих ровно семь,
Вам они известны всем,
Каждую неделю кругом
Ходят братья друг за другом,
Попрощается последний —
Появляется передний.
(Дни недели.)

Прочитайте детям стихотворение В. Гудимова:

Есть **четырнадцать** в таблице,
Это нам число годится.

55

18:30

Подсчитайте, в самом деле,
Будет ровно две недели!

Задания и вопросы

✧ Посчитайте листки календаря и скажите сколько их. *(14.)*

✧ Назовите дни недели. *(Понедельник, вторник, среда, четверг, пятница, суббота, воскресенье.)*

✧ Сколько дней в неделе? *(7.)*

✧ Сколько дней в двух неделях? *(14.)*

4. Физкультминутка.

Проведите ее по желанию детей (см. сценарии занятий 1—14).

5. Логическая задача «Сколько детей наденет варежки?» (лист 15, рис. 4).

Задание и вопрос

✧ Напишите в квадрате, скольким детям хватит варежек. *(7.)*

✧ Почему записали цифру 7? *(Потому что одному ребенку нужны две варежки.)*

6. Игровое упражнение «Найди отличия» (лист 15, рис. 5).

Предложите детям самостоятельно сформулировать, что надо сделать в этом задании. *(Закрасить столько кружков сколько отличий между двумя картинками.)*

Задания и вопрос

✧ Закрасьте столько кружков, сколько нашли отличий между двумя картинками.

✧ Сколько кружков закрасили? *(9.)*

✧ Назовите отличия:

1) на картинке слева есть солнышко, а на картинке справа его нет;
2) на картинке слева шапка у снеговика похожа на треугольник, а справа — на трапецию;
3) на картинке слева руки у снеговика — овальные, а справа — круглые;
4) на картинке слева у снеговика метла в правой руке, а справа — в левой;
5) на картинке слева у снеговика пять пуговиц, а справа — четыре;
6) на картинке слева елка высокая, а на картинке справа — низкая;
7) на картинке слева пенек справа от елки, а на картинке справа — пенек слева от елки;

56

18:30

1

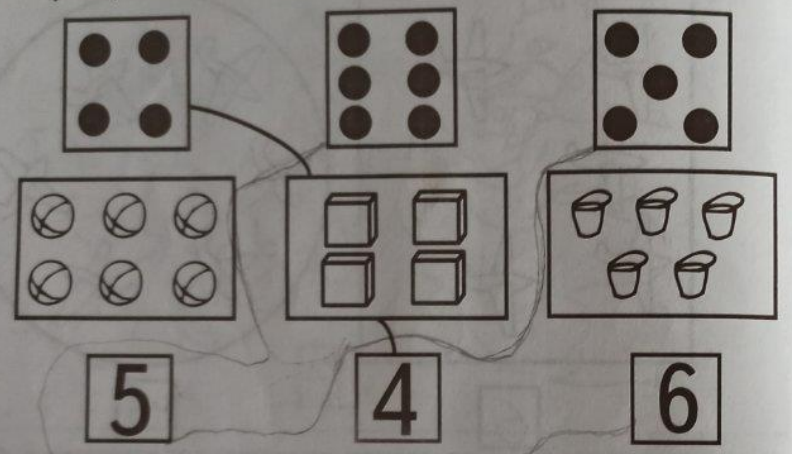

Какие карточки соединены между собой? (4 кружка, цифра 4, 4 кубика). Остальные соедини по аналогии.

2

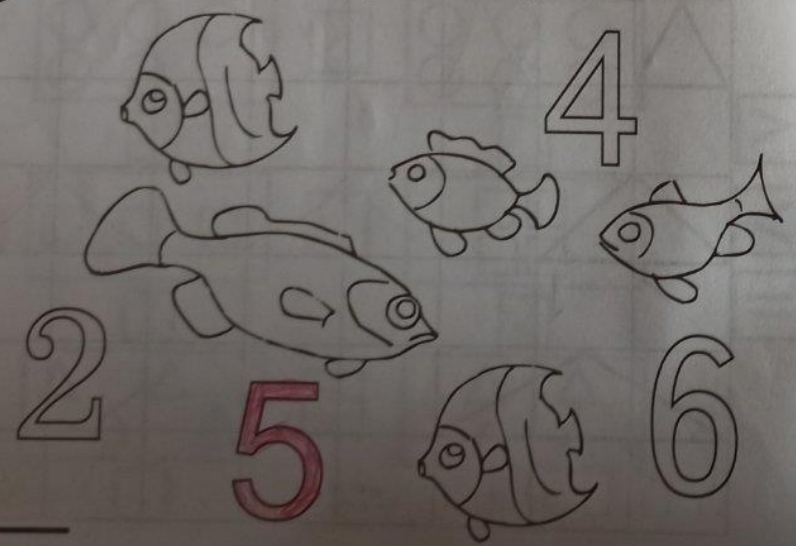

Раскрась цифру, обозначающую количество рыбок.

3

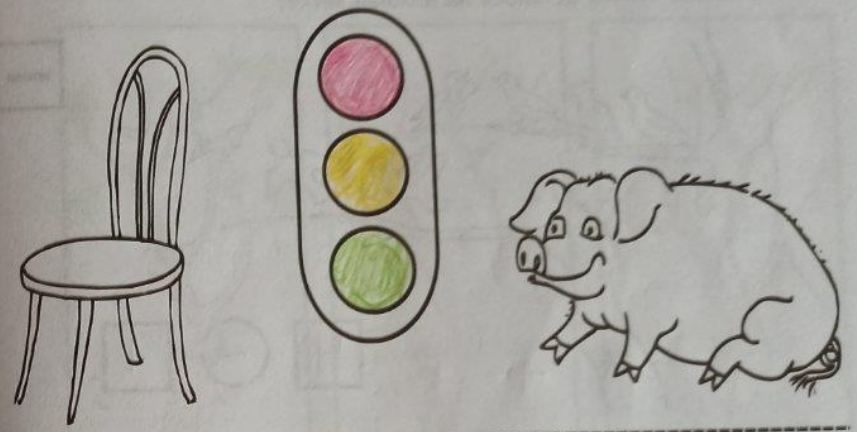

Сколько ножек у стула, поросенка? Раскрась огоньки у светофора. Сколько их, какого они цвета?

4

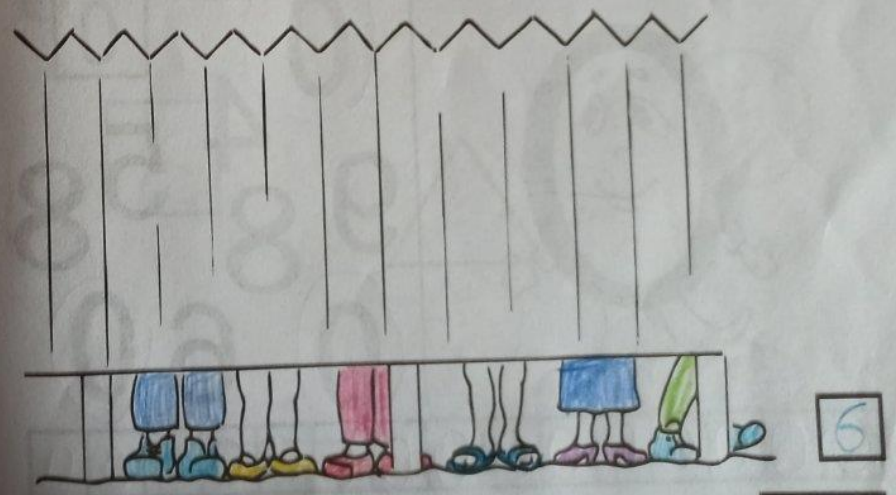

Напиши, сколько детей спряталось за забором.

1

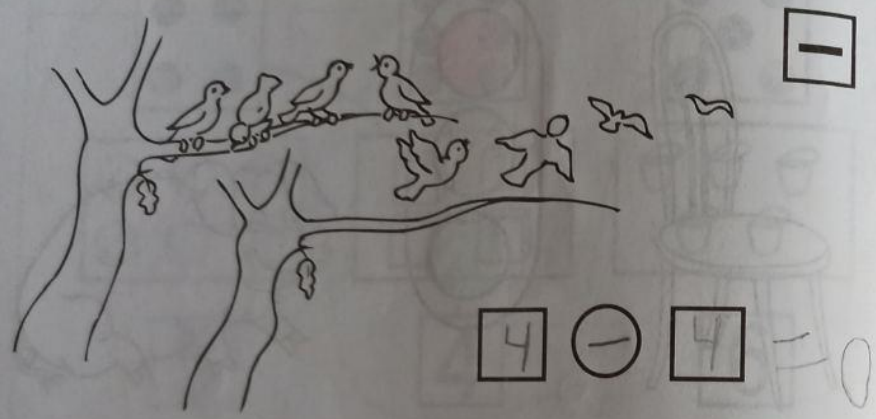

В первом квадрате напиши, сколько птичек на верхней ветке. Во втором — сколько птичек улетело. В кружке напиши знак «–». Сколько птичек осталось на нижней ветке?

2

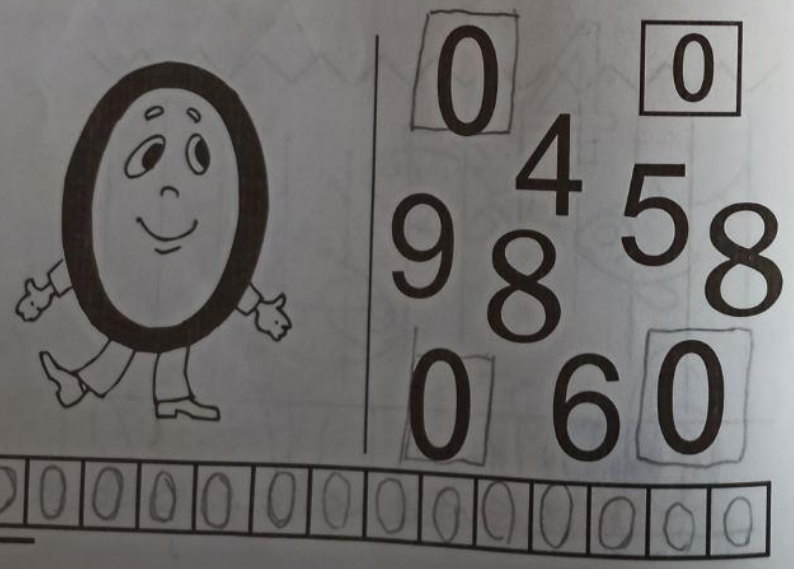

Обведи справа только цифры 0. Обведи цифру 0 по точкам и напиши ее в каждой клетке.

3

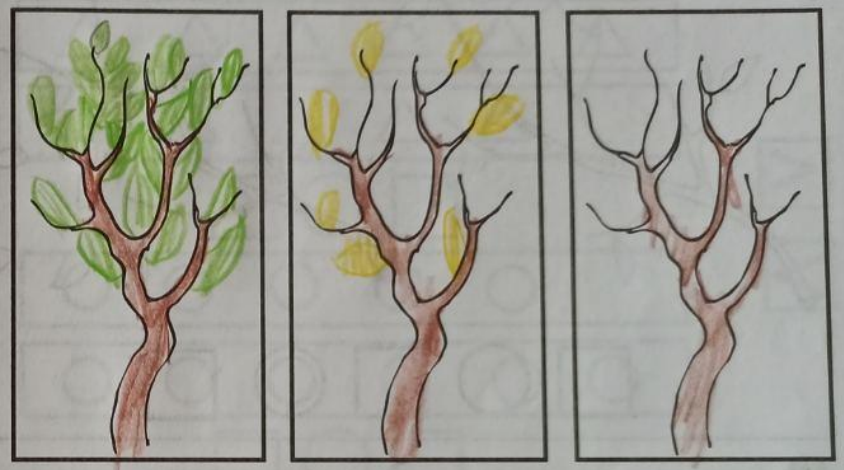

Нарисуй на каждом дереве листочков столько, сколько их было в сентябре, октябре, ноябре (много, поменьше, еще меньше).

4

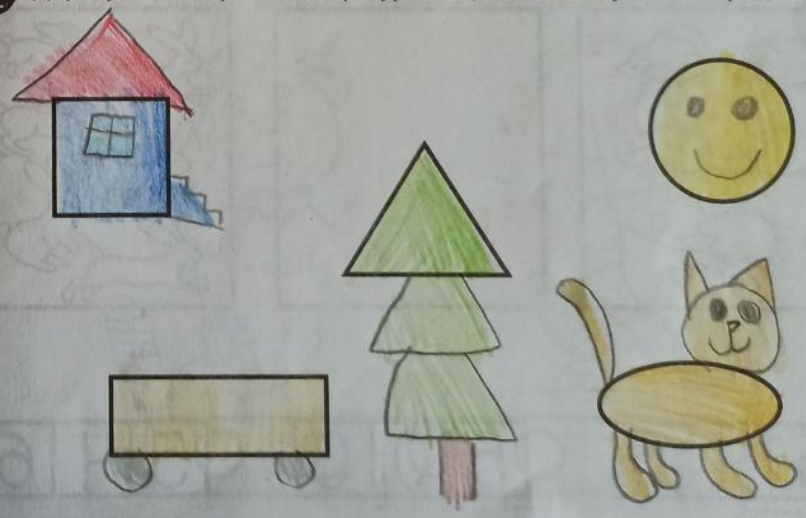

Дорисуй геометрические фигуры так, чтобы получились предметы.

1 Обведи цифры меньше 10 зеленым карандашом, а числа больше 10 — синим.

1,2,3

2 4 14 6 15 13 12 9 8 11 0

2 ☺

1,2,3

10	+	3	=	13
13	–	10	=	3
14	–	4	=	10
10	+	4	=	14
11	+	3	=	14
12	+	2	=	14

3 Обведи столько детей, сколько можно угостить тремя яблоками, если каждое из них разрезать пополам.

?

4 Закрась только те геометрические фигуры, из которых составлен гусь.

?

5

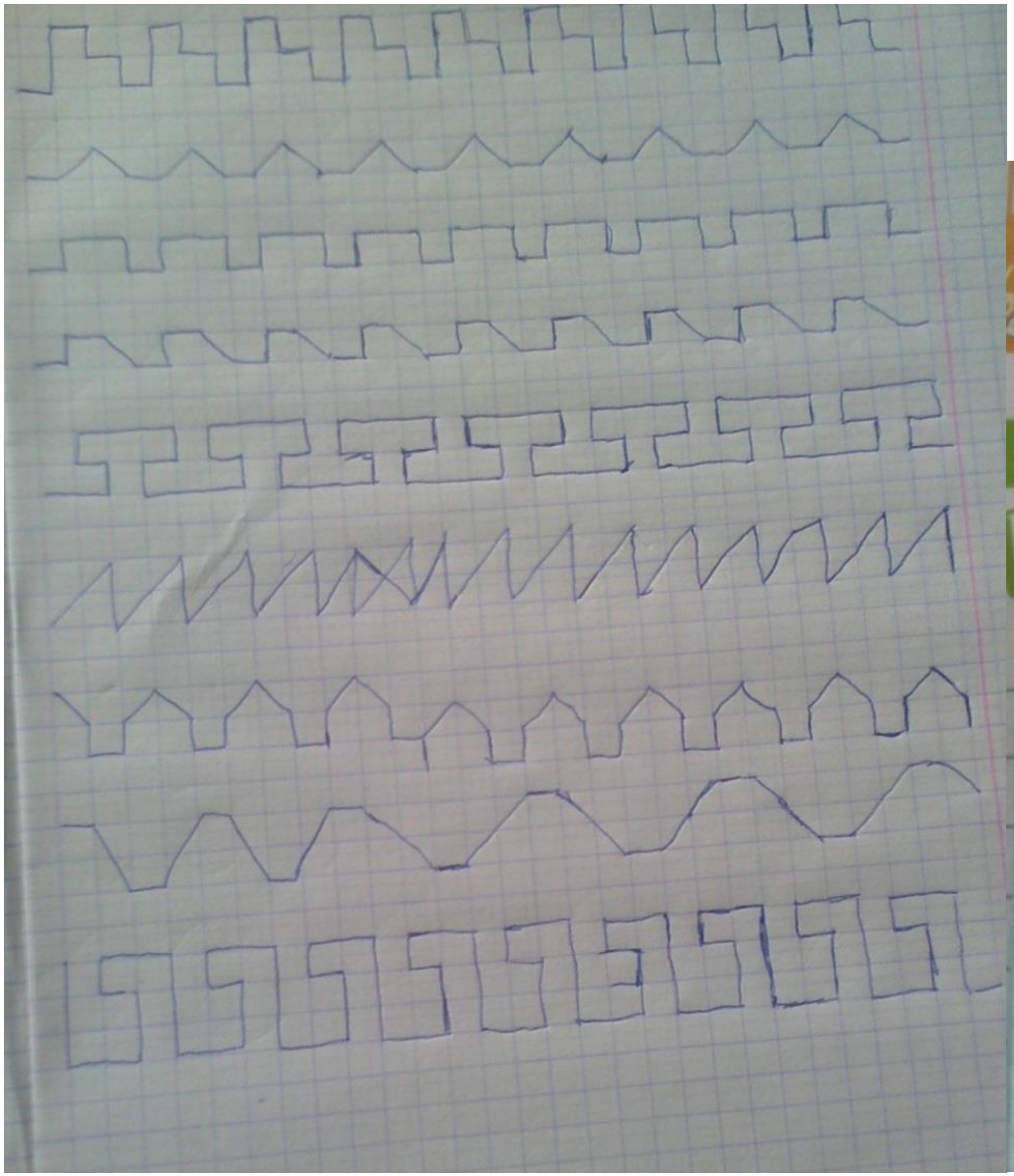

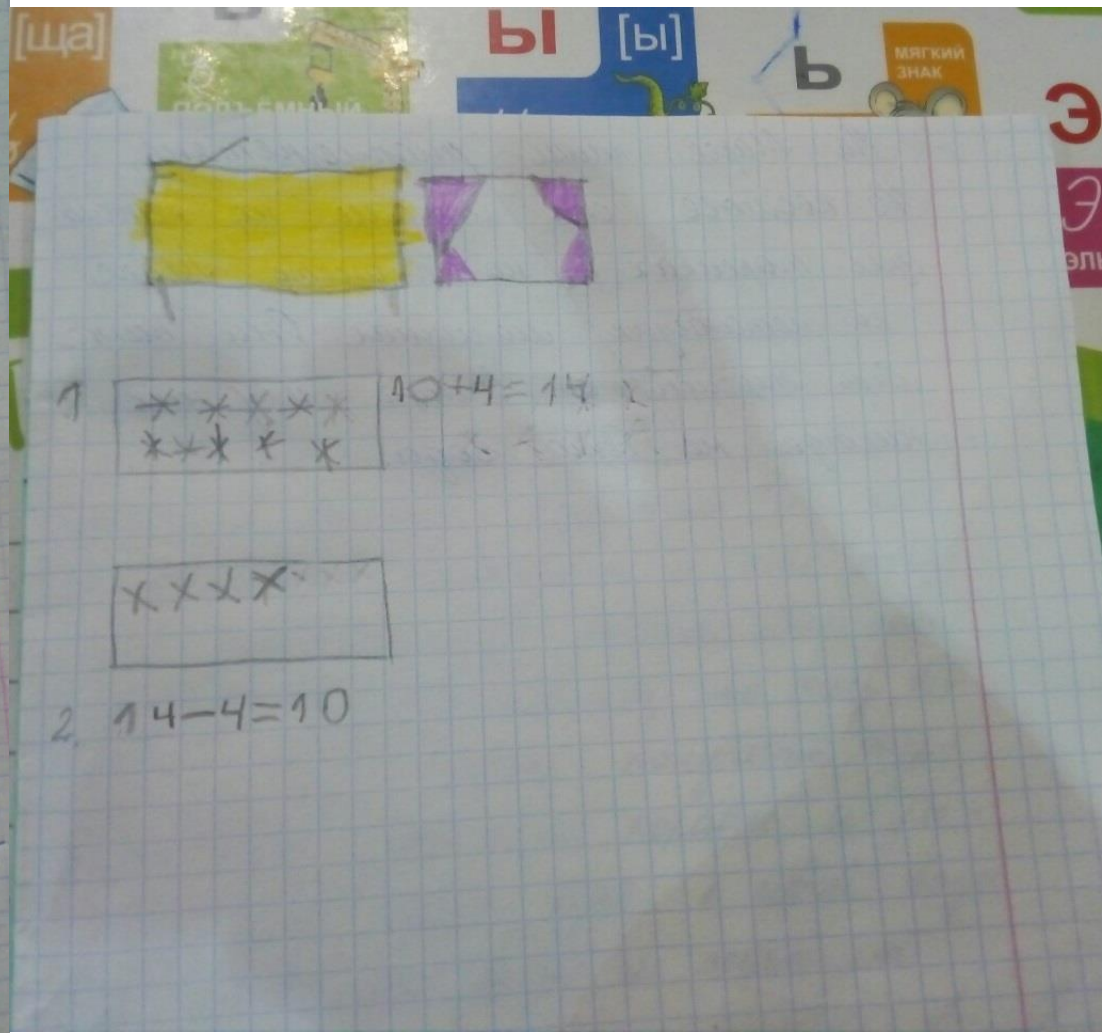

Дорисуй овалы так, чтобы получились предметы.

[ша]
Ы
[ы]
Ь
МЯГКИЙ ЗНАК
1
10+4=14
2. 14−4=10